Mesurer des masses

1 Je colorie l'objet le plus lourd quand c'est possible.

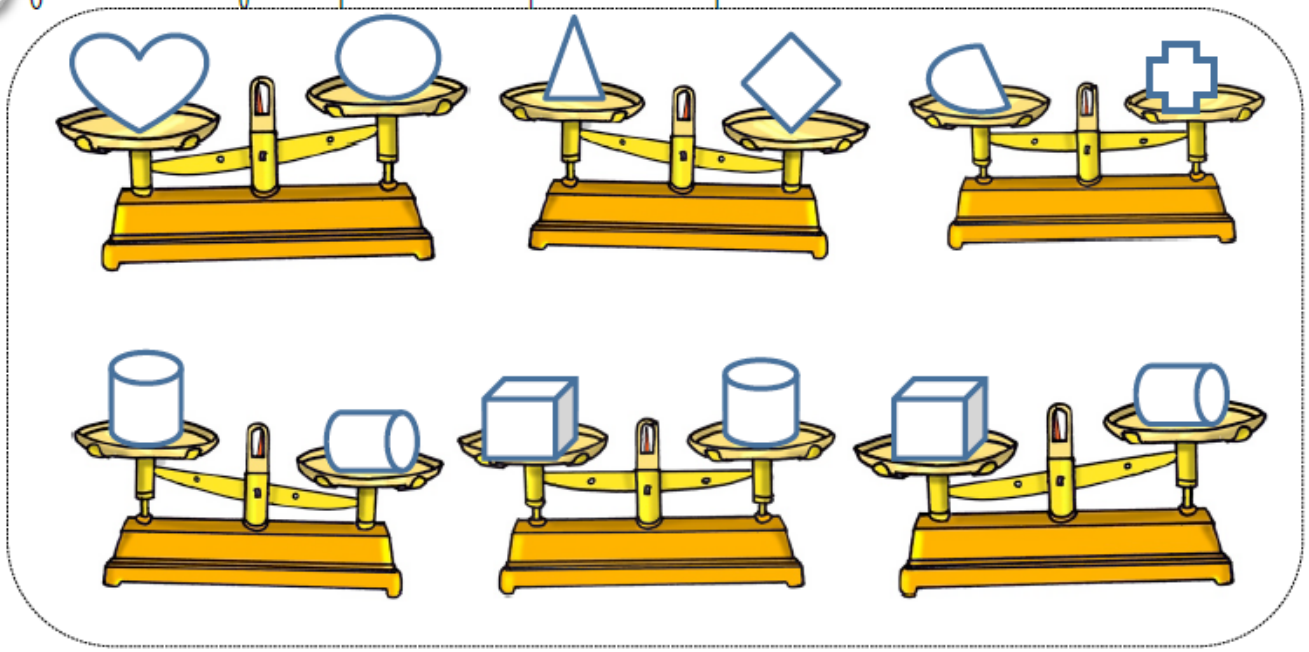

2 J'entoure la bonne réponse.

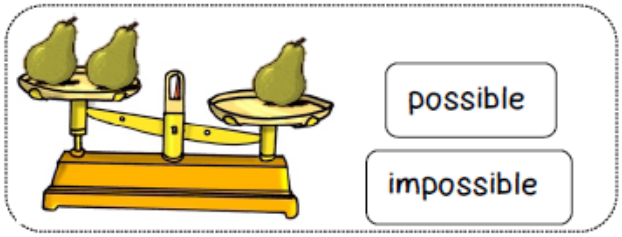

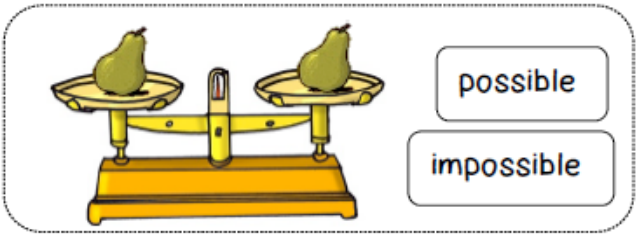

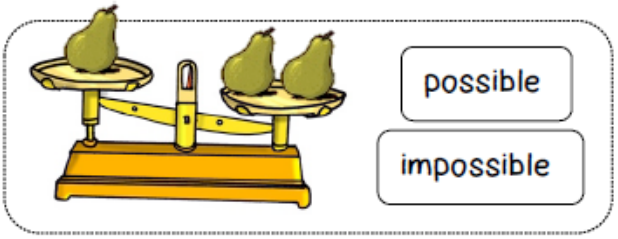

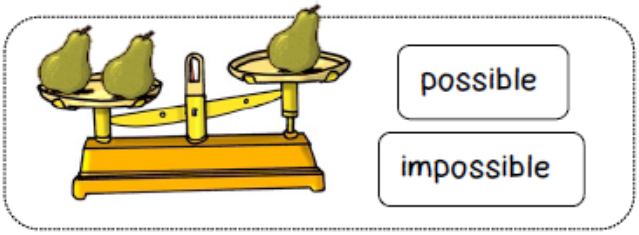

3 Je complète les plateaux vides en dessinant des pommes.

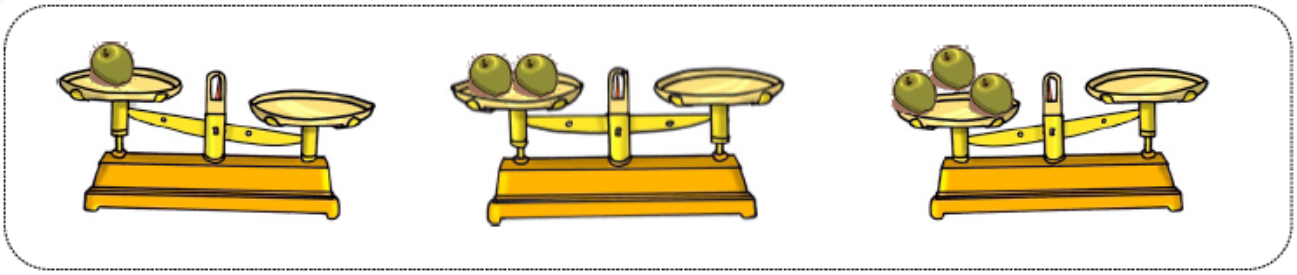

Je colorie la bonne réponse.

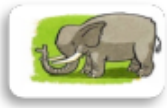	g	kg	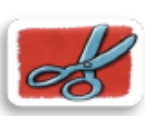	g	kg	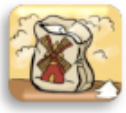	g	kg
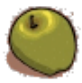	g	kg	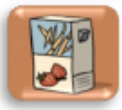	g	kg	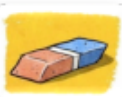	g	kg

J'entoure la masse la plus vraisemblable.

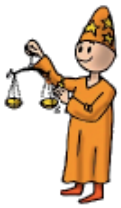

Une baguette de pain	800 g	1 kg	250 g
Un bébé	8 g	3 kg	25 kg
Une pièce de 2€	3 kg	7 g	100 g
Un homme	80 kg	10 g	750 g

Je classe les enfants du plus léger au plus lourd.

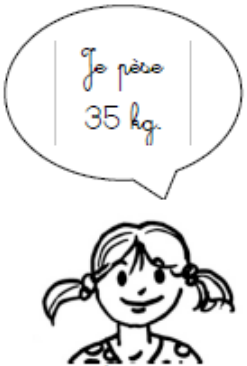

Lise

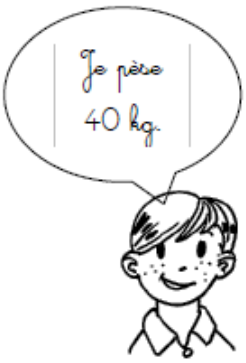

Luc

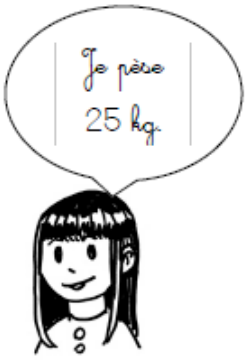

Lilou

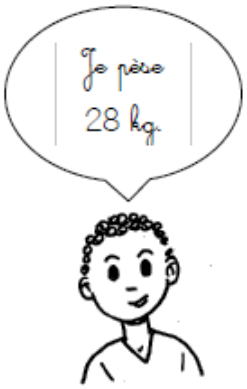

Louis

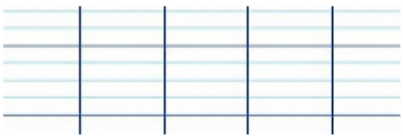

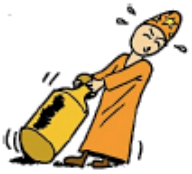

Qui pèse 10 kg de moins que Lise ?

Je trouve la masse du plateau.

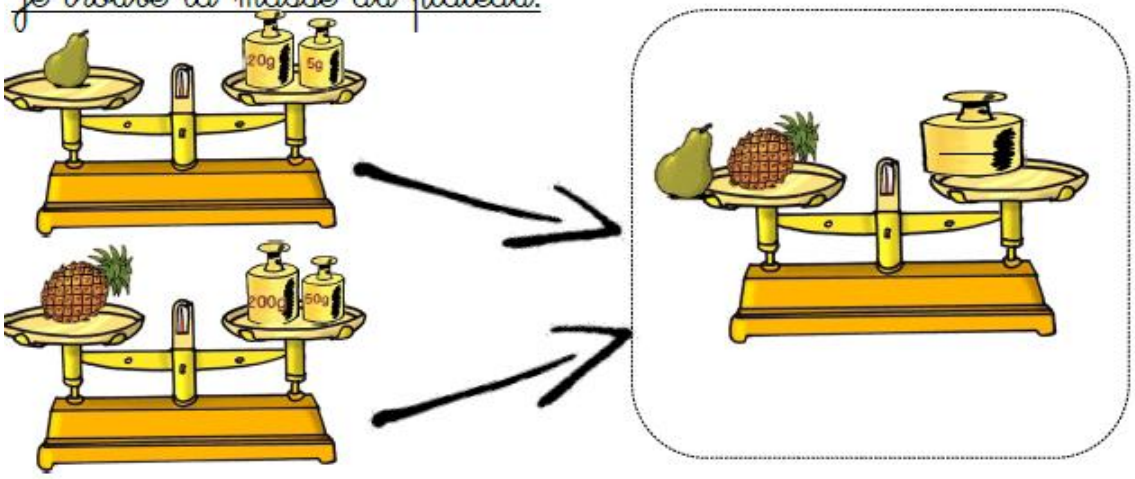

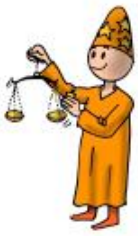

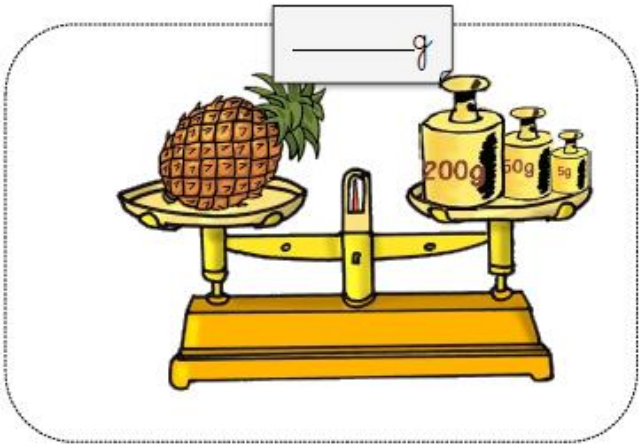

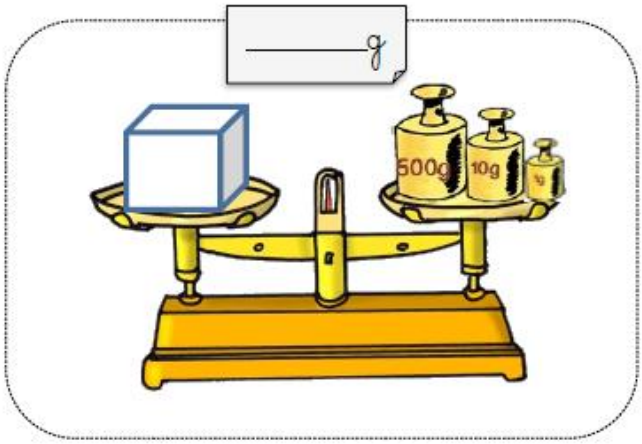

Je résous le problème.

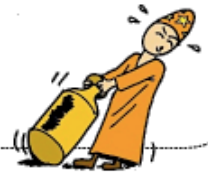

J'achète 534g de poires, 200 grammes de poireaux, 105 grammes de pommes, 78 grammes de cerise. Quelle est la masse des fruits achetés ?

Je colorie les masses nécessaires.

786 g

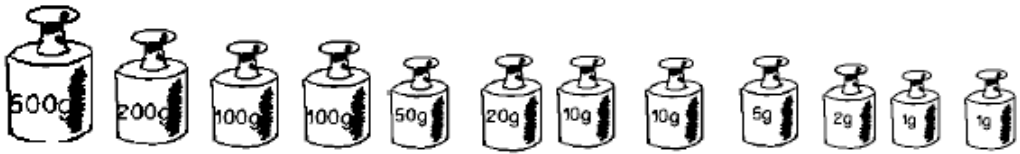

498 g

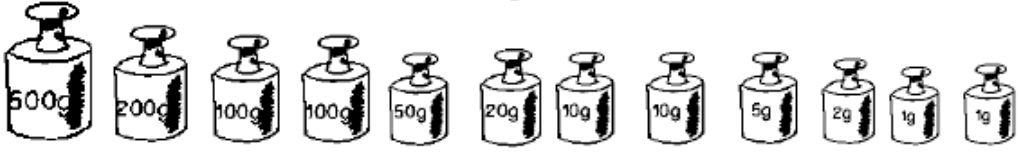

Je classe ces masses de la plus lourde à la plus légère.

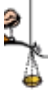

11 g | 819g | 14kg | 8 kg | 100 g | 35 g

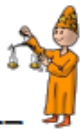

_____>_____>_____>_____>_____>_____